Ελάτε να μάθουμε για τον Ηλεκτρισμό

Επανάληψη για την Δ΄ τάξη

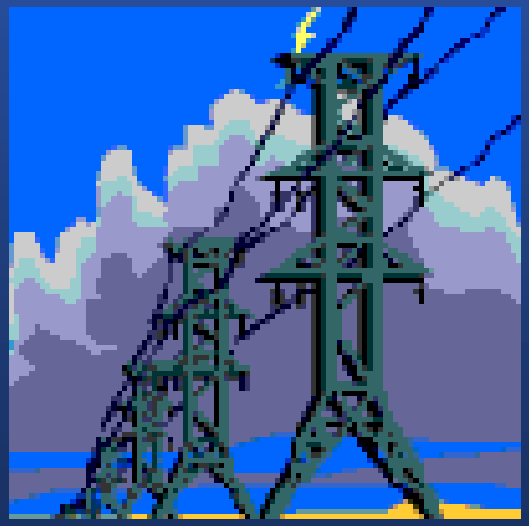

Πάμε

Κύπρος Κυπριανού
All rights NOT reserved
Οτώβριος 2005

XP version

1. Σε ποια περίπτωση θα ανάψει το λαμπάκι;

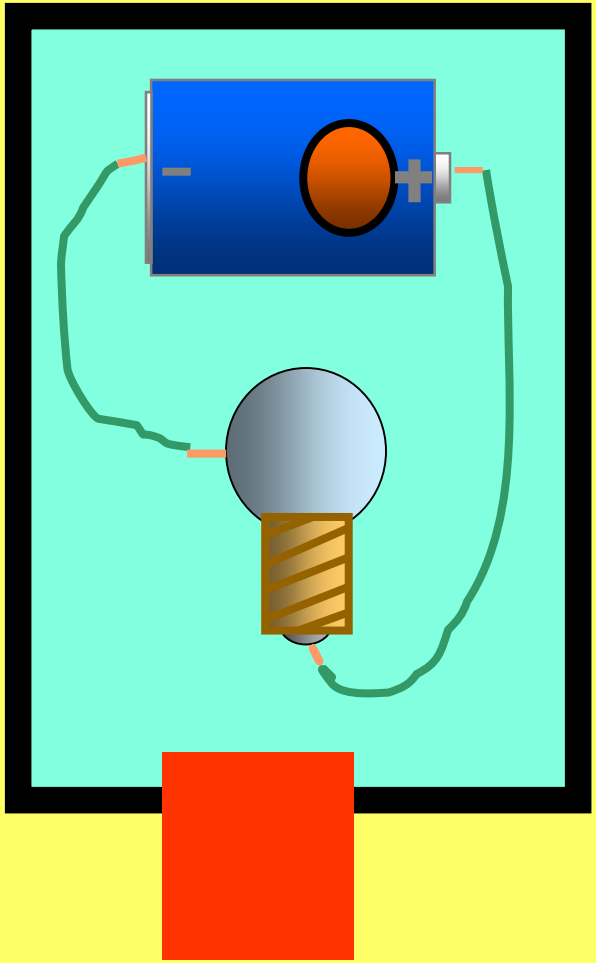

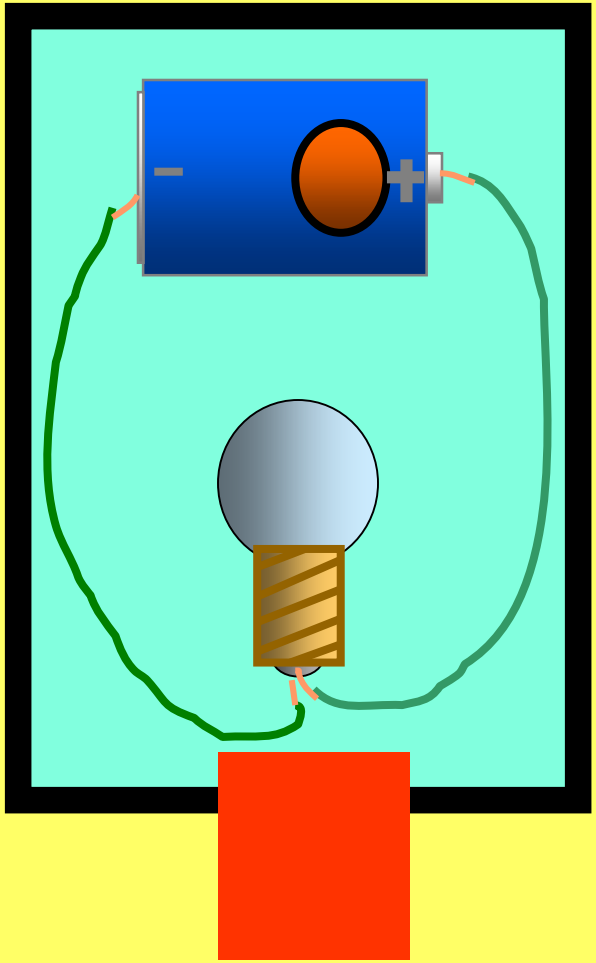

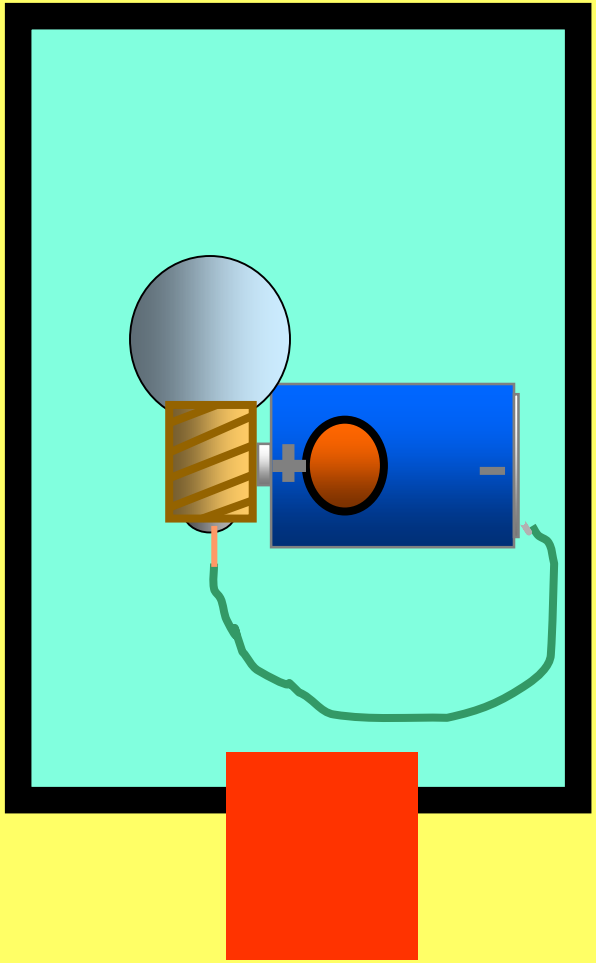

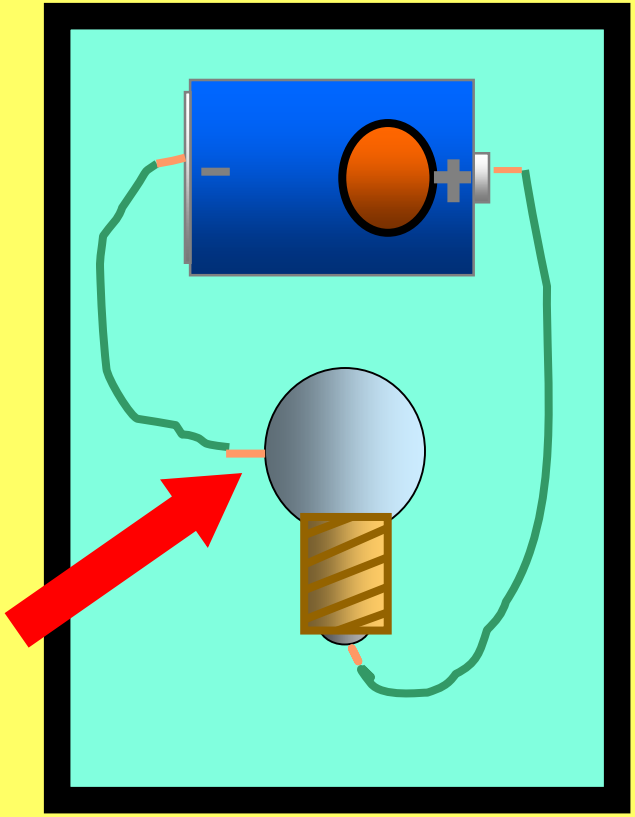

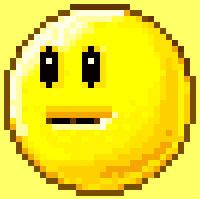

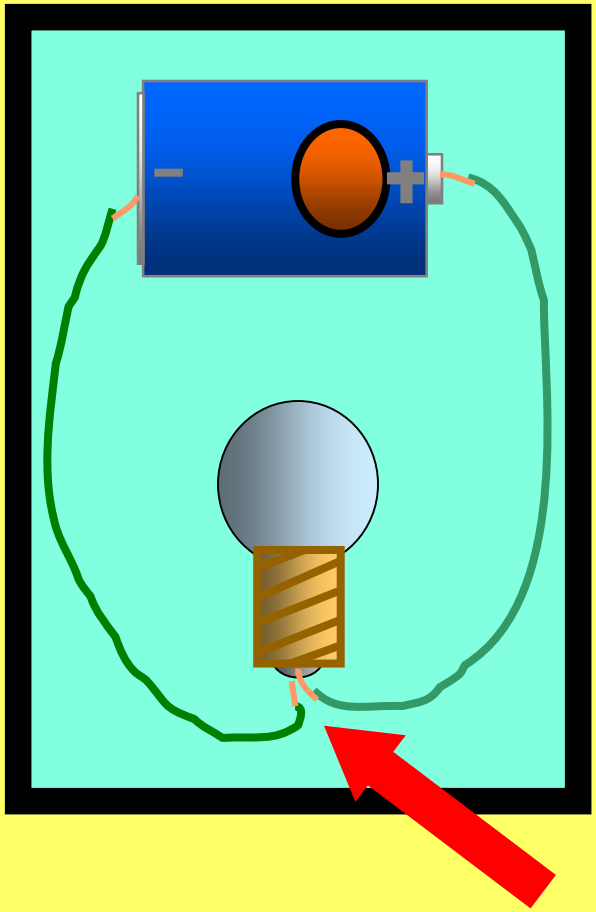

Το λαμπάκι δε φωτοβολεί γιατί το σύρμα αγγίζει το γυαλί.

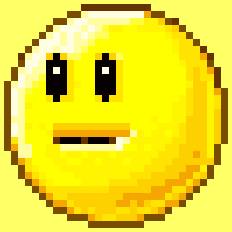

Το λαμπάκι δε θα φωτοβολεί γιατί τα σύρματα αγγίζουν μόνο τη βάση της λάμπας.

Μπράβο!

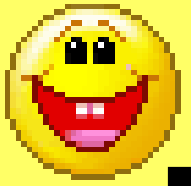

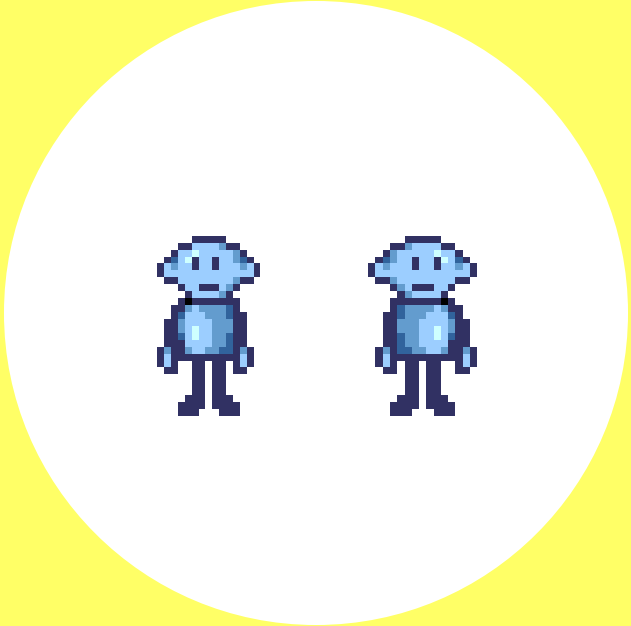

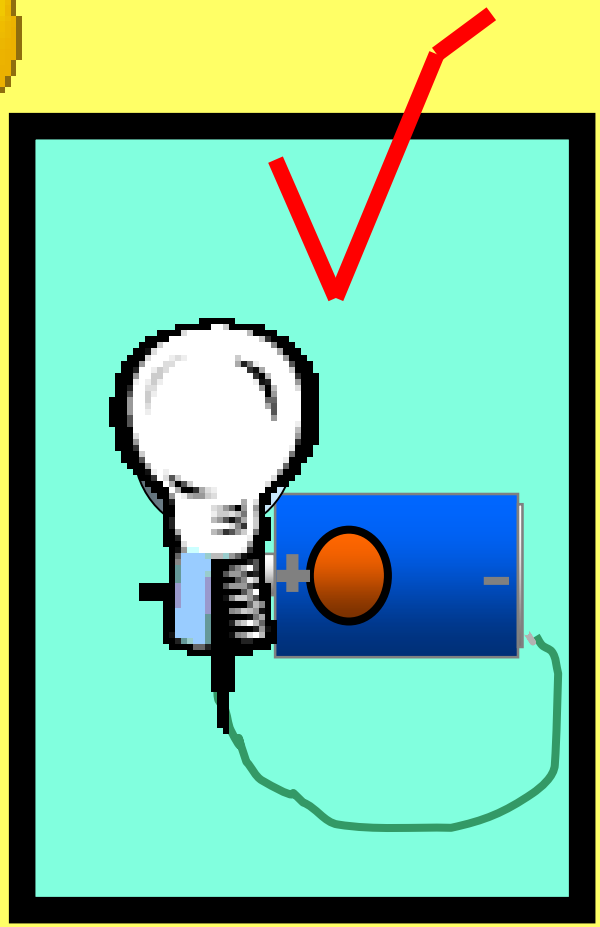

2. Σε ποια περίπτωση ΔΕ θα ανάψει το λαμπάκι;

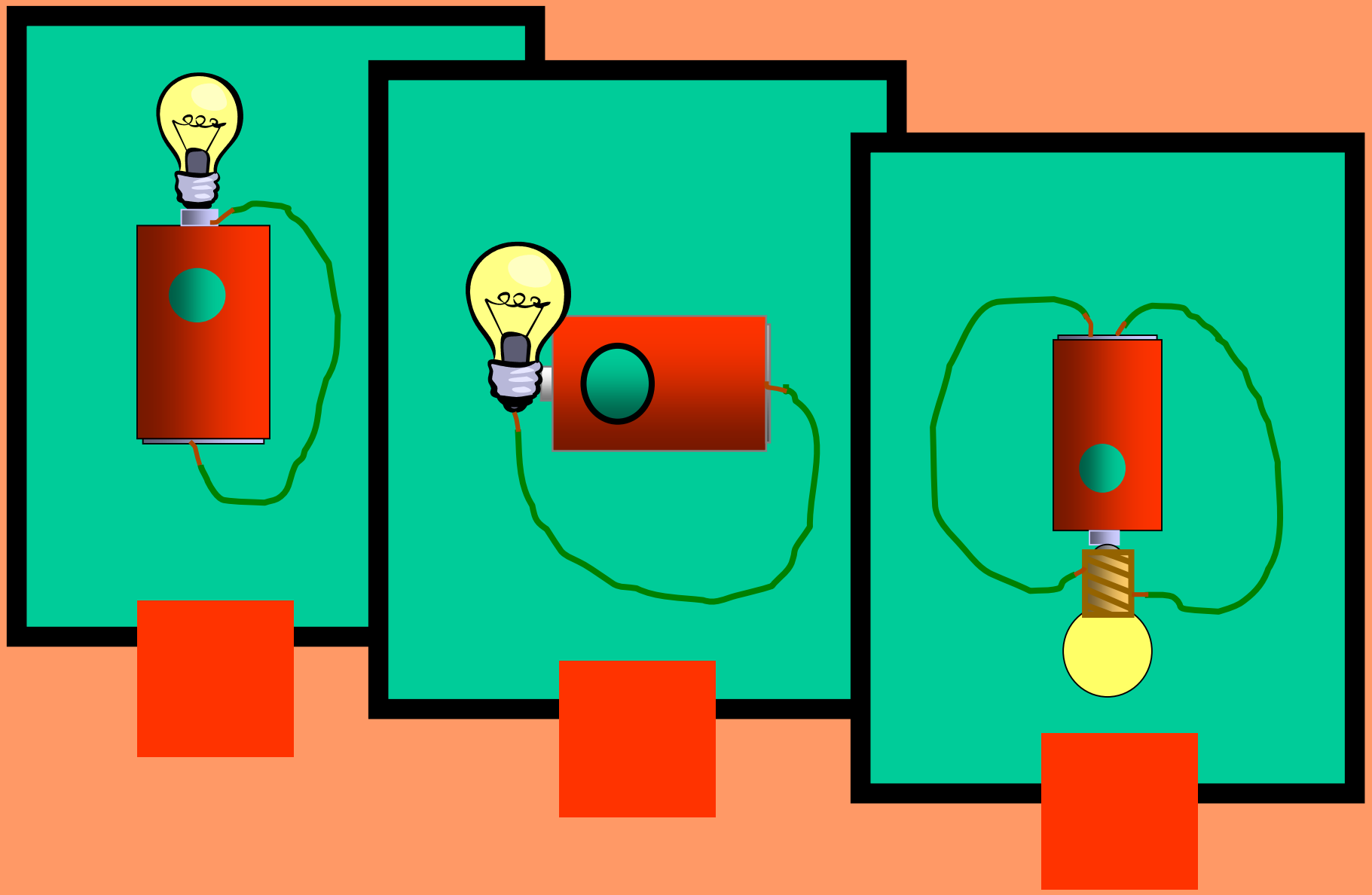

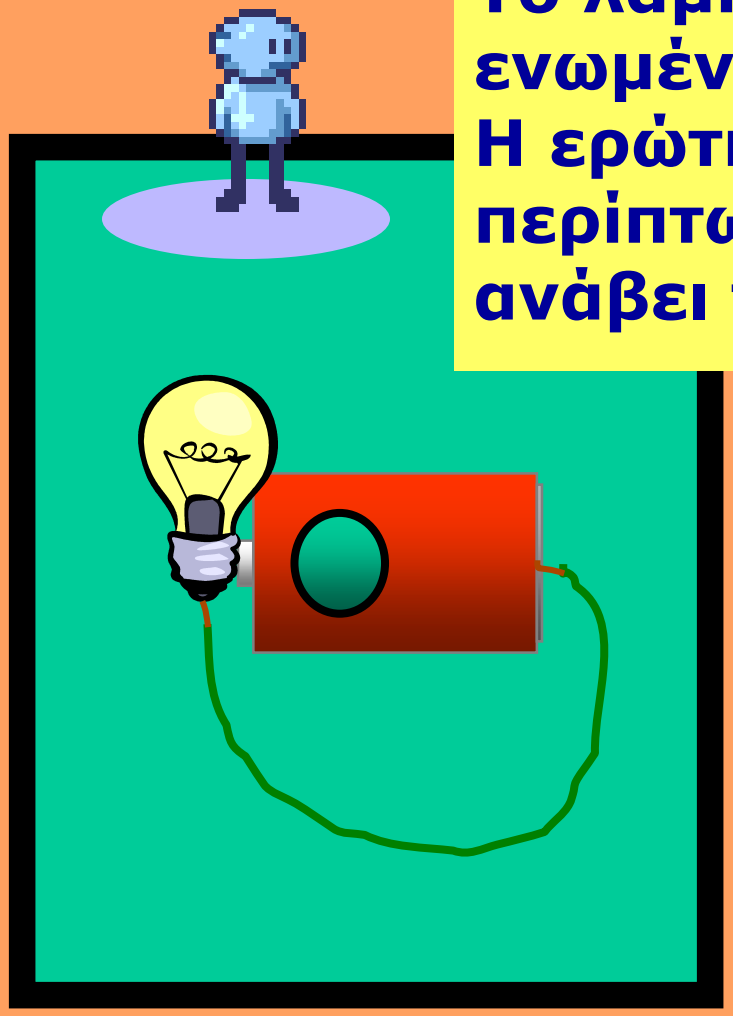

Το λαμπάκι εδώ είναι ενωμένο ορθά.
Η ερώτηση ζητά την περίπτωση που ΔΕΝ ανάβει το λαμπάκι.

Δοκίμασε ξανά

Το λαμπάκι εδώ είναι ενωμένο ορθά.
Η ερώτηση ζητά την περίπτωση που ΔΕΝ ανάβει το λαμπάκι.

Λαμπάκι

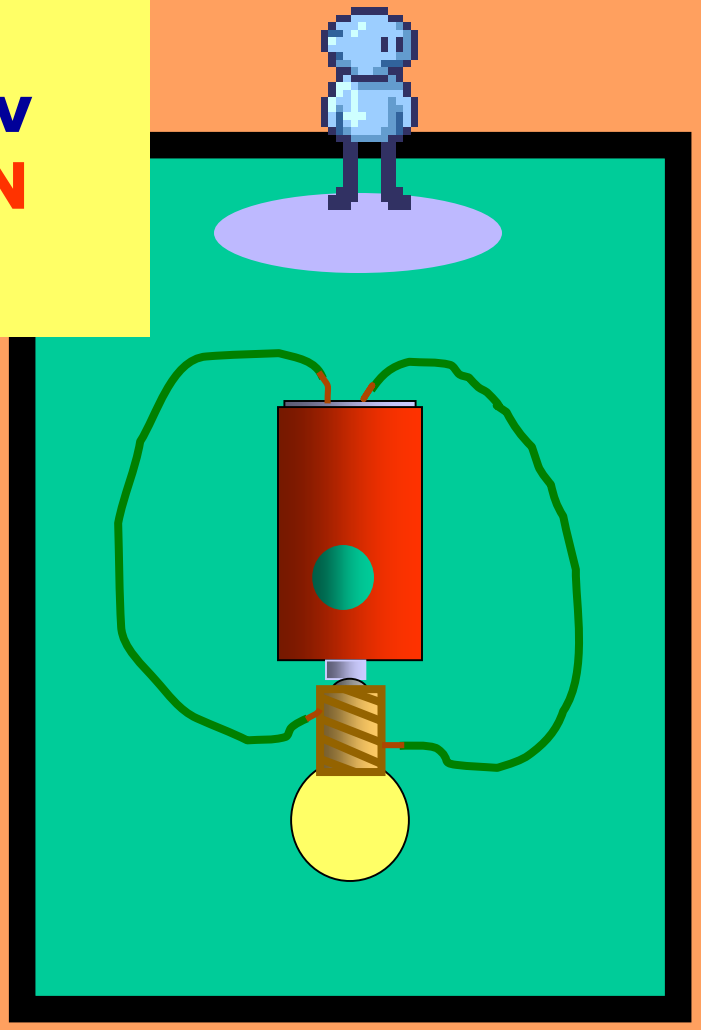

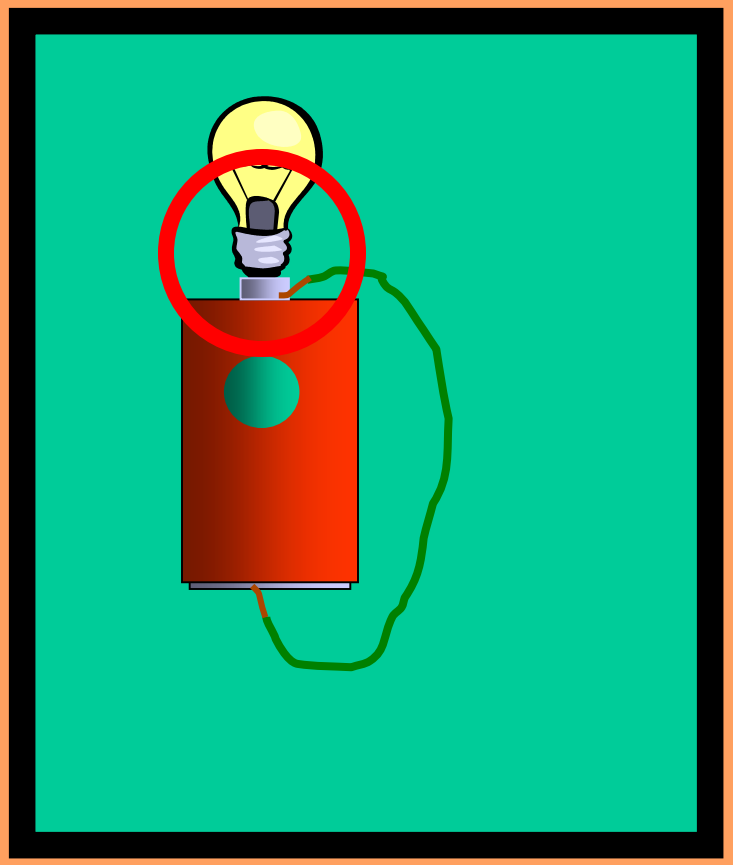

Μάλιστα!!

Το λαμπάκι είναι σβηστό γιατί κανένα σύρμα δεν αγγίζει τις ραβδώσεις της λάμπας.

3. Ποιο από τα δύο κυκλώματα είναι ανοικτό;

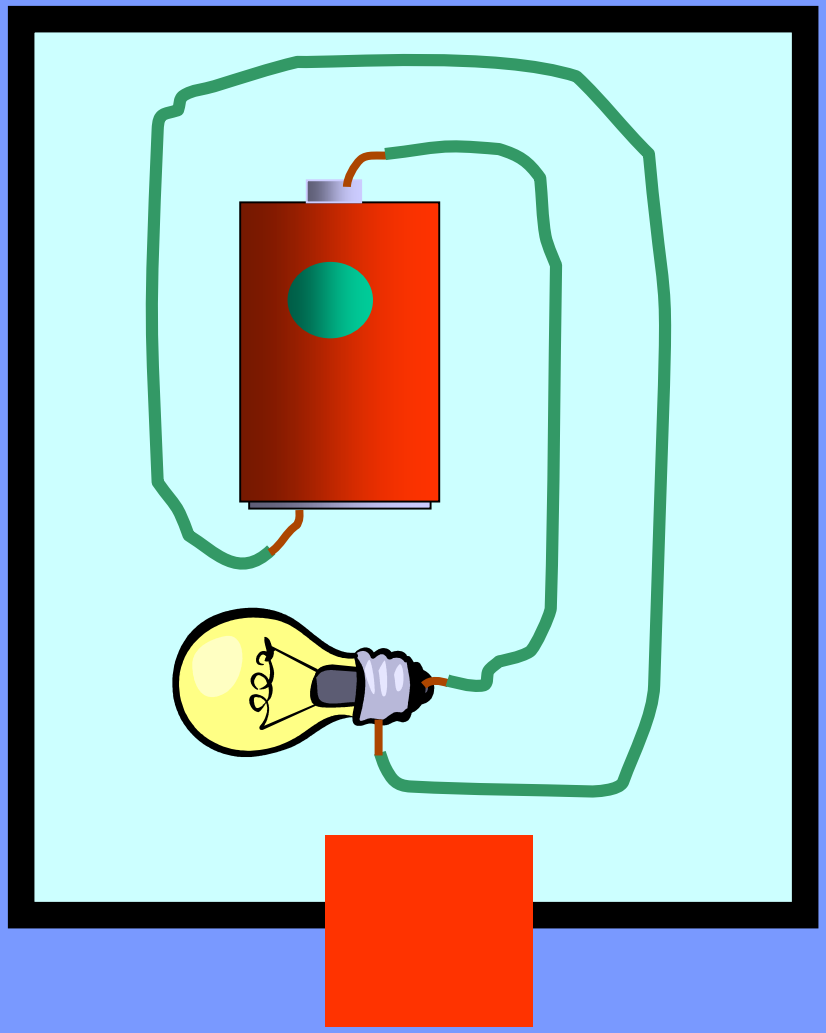

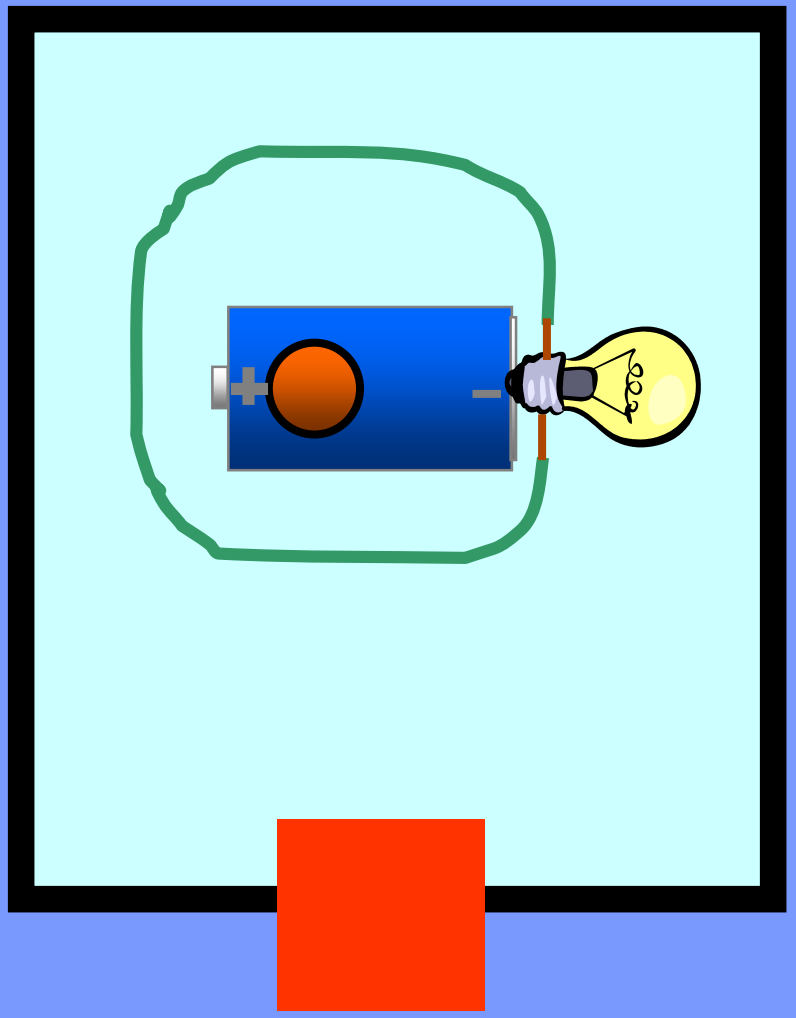

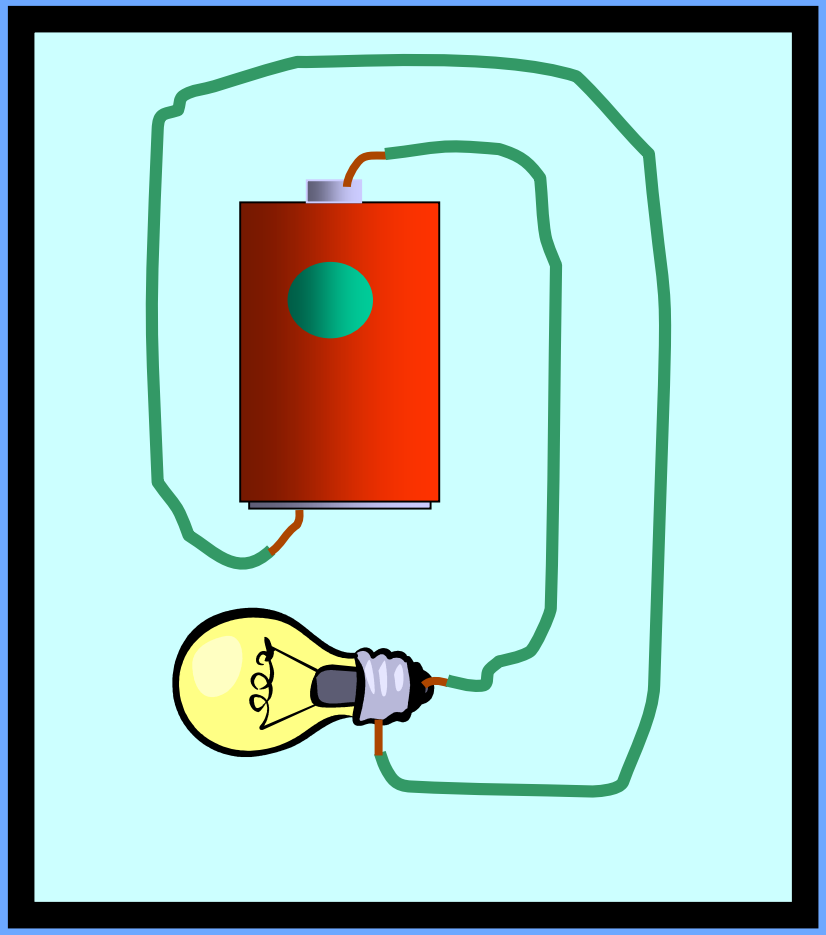

Το λαμπάκι αυτό είναι ενωμένο ορθά. Το κύκλωμα είναι κλειστό.

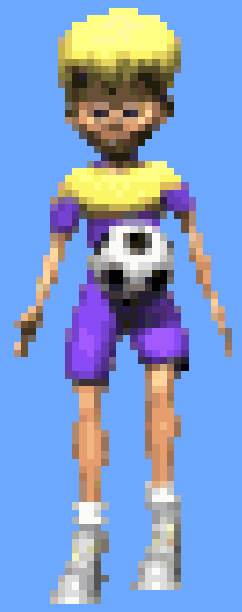

Ο θετικός πόλος της μπαταρίας δεν είναι ενωμένος!
Το κύκλωμα είναι ανοικτό.

Μπράβο!

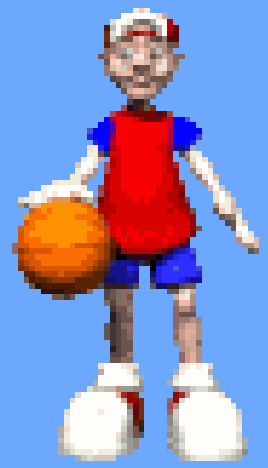

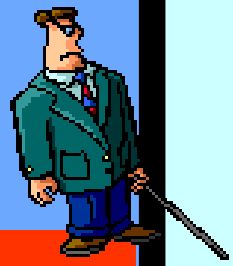

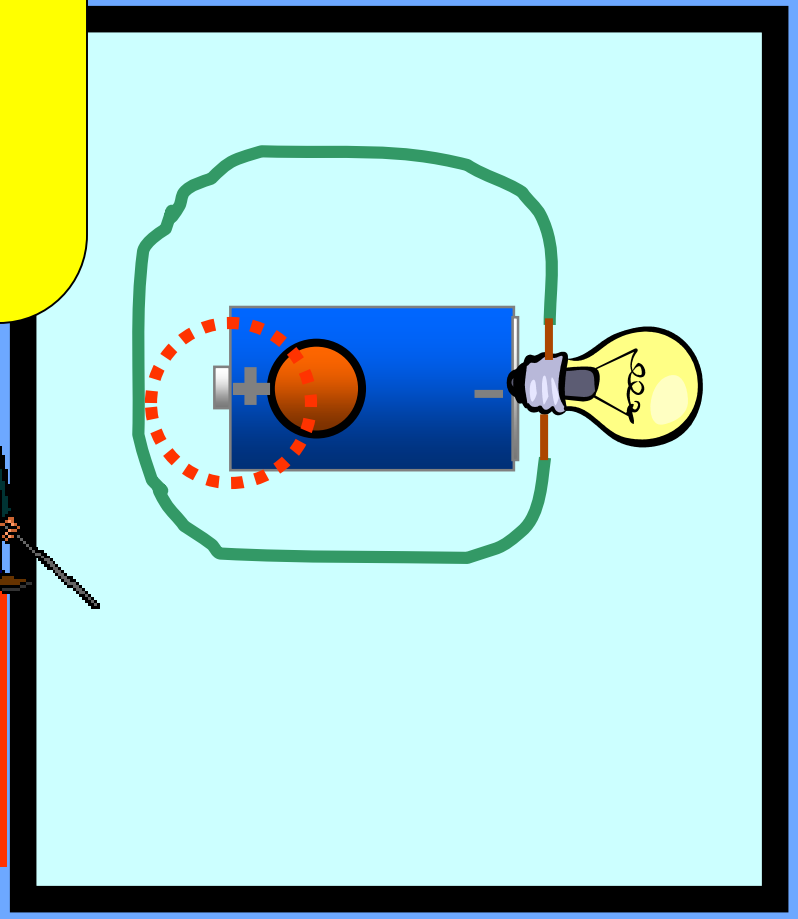

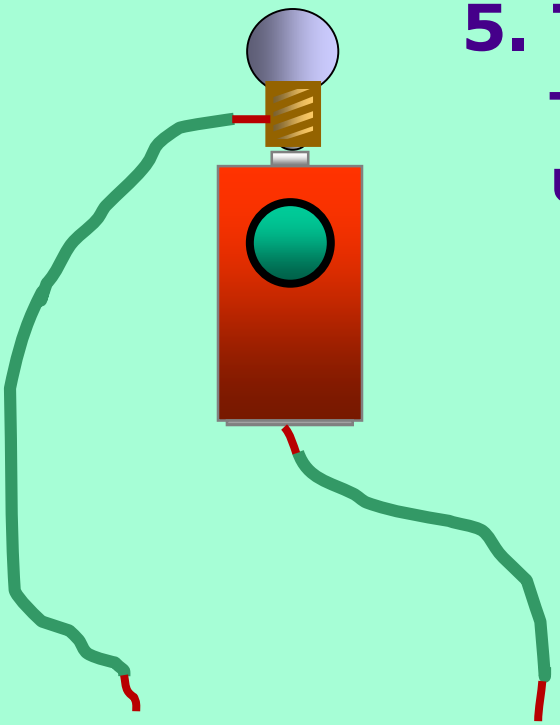

5.

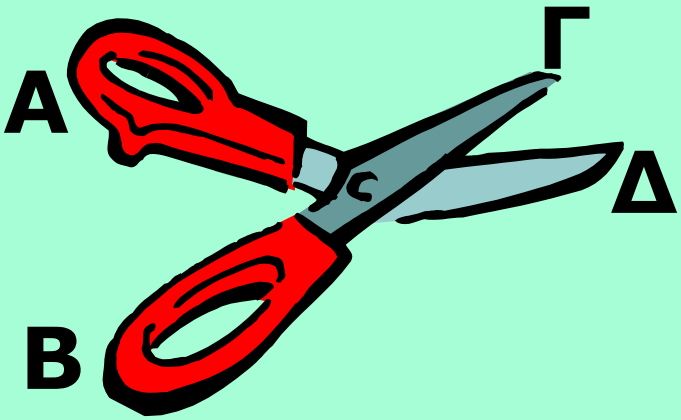

Το λαμπάκι ανάβει αν ενώσουμε τις άκρες των συρμάτων με το ψαλίδι στα σημεία…

- **Α και Β**
- **Α και Γ**
- **Γ και Δ**
- **Β και Δ**

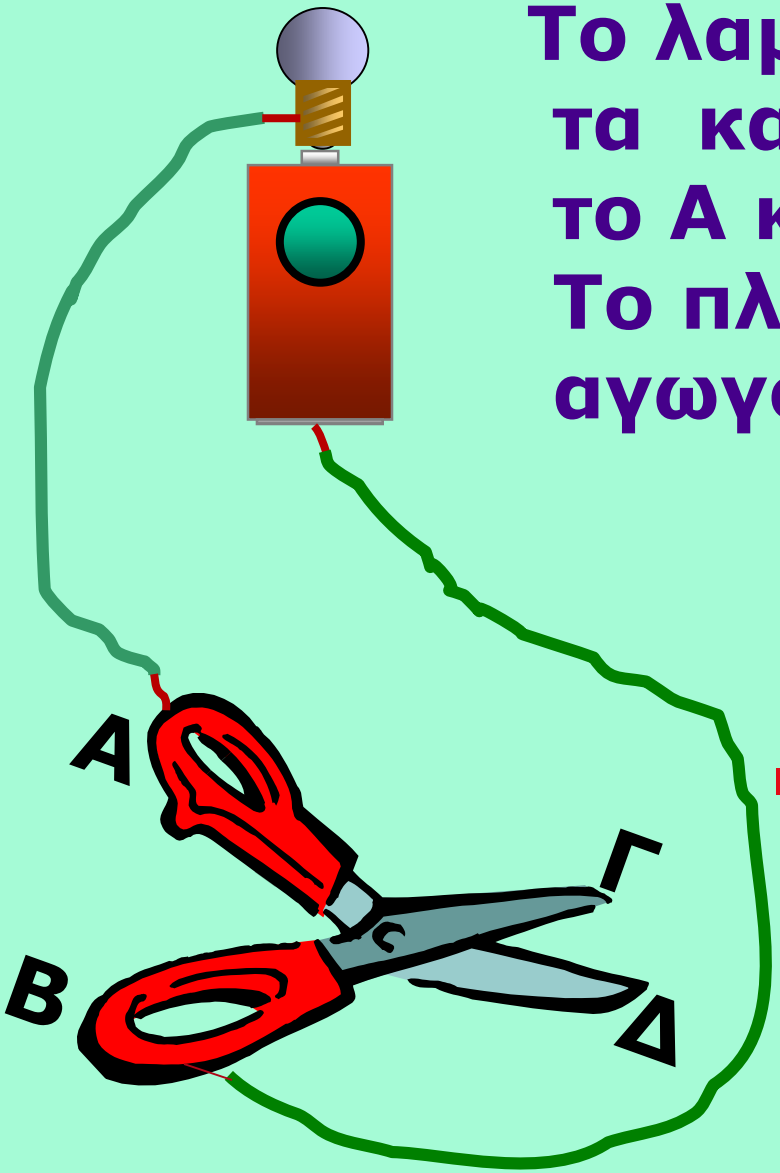

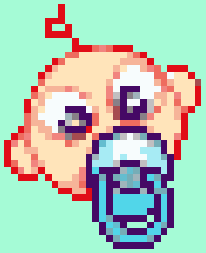

Το λαμπάκι ΔΕΝ ανάβει αν τα καλώδια αγγίζουν το Α και Β του ψαλιδιού. Το πλαστικό είναι κακός αγωγός του ηλεκτρισμού.

Δοκίμασε ξανά.

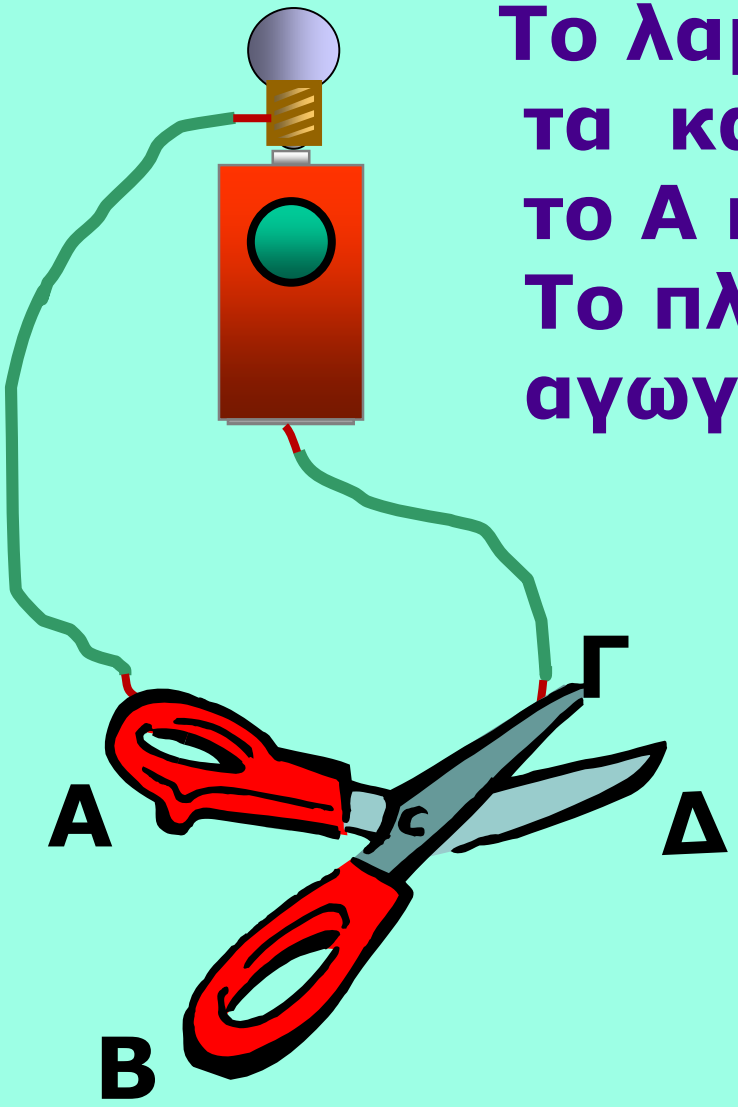

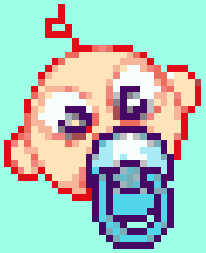

Το λαμπάκι ΔΕΝ ανάβει αν τα καλώδια αγγίζουν το Α και Γ του ψαλιδιού. Το πλαστικό είναι κακός αγωγός του ηλεκτρισμού.

Δοκίμασε ξανά.

Το λαμπάκι ΔΕΝ ανάβει αν τα καλώδια αγγίζουν το Β και Δ του ψαλιδιού. Το πλαστικό είναι κακός αγωγός του ηλεκτρισμού.

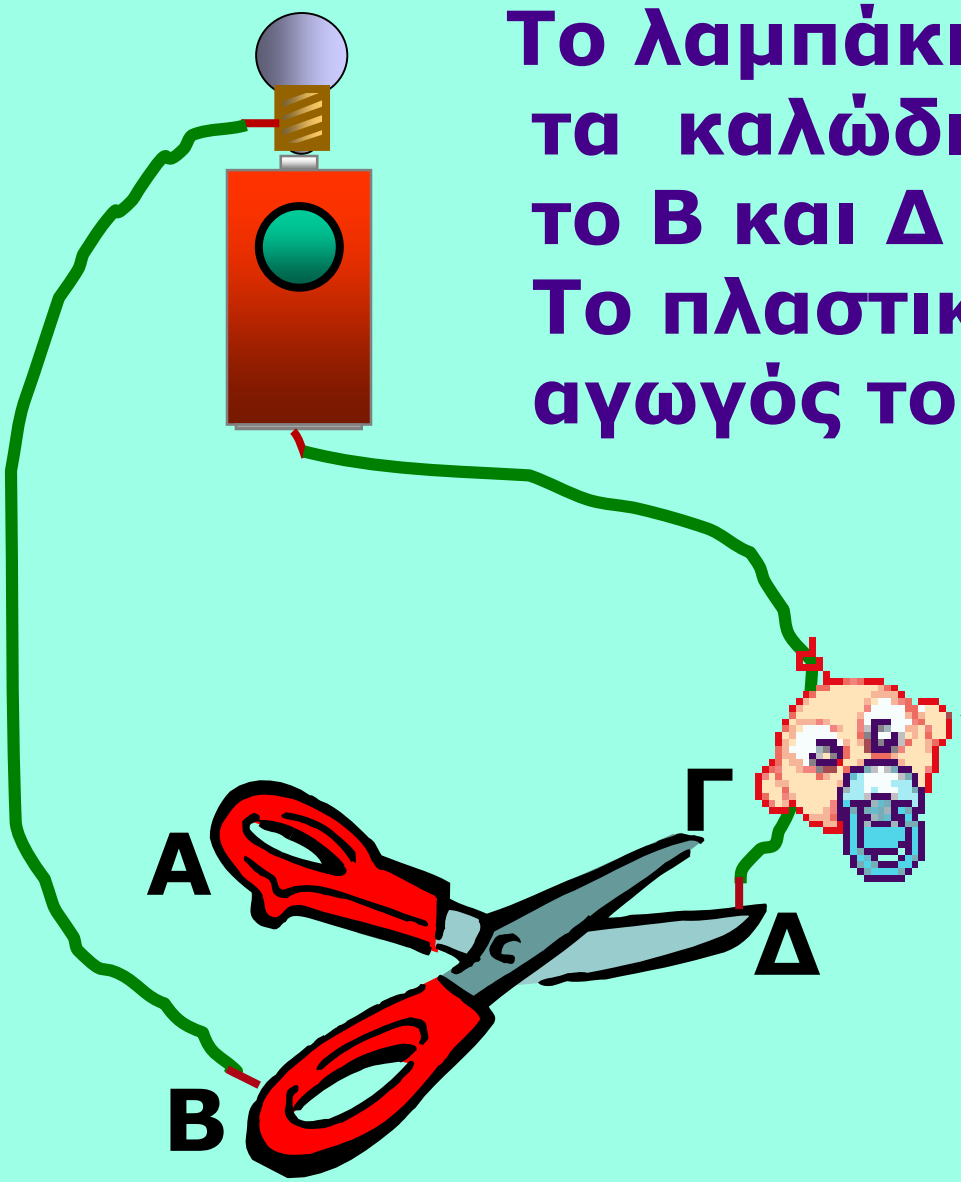

Δοκίμασε ξανά.

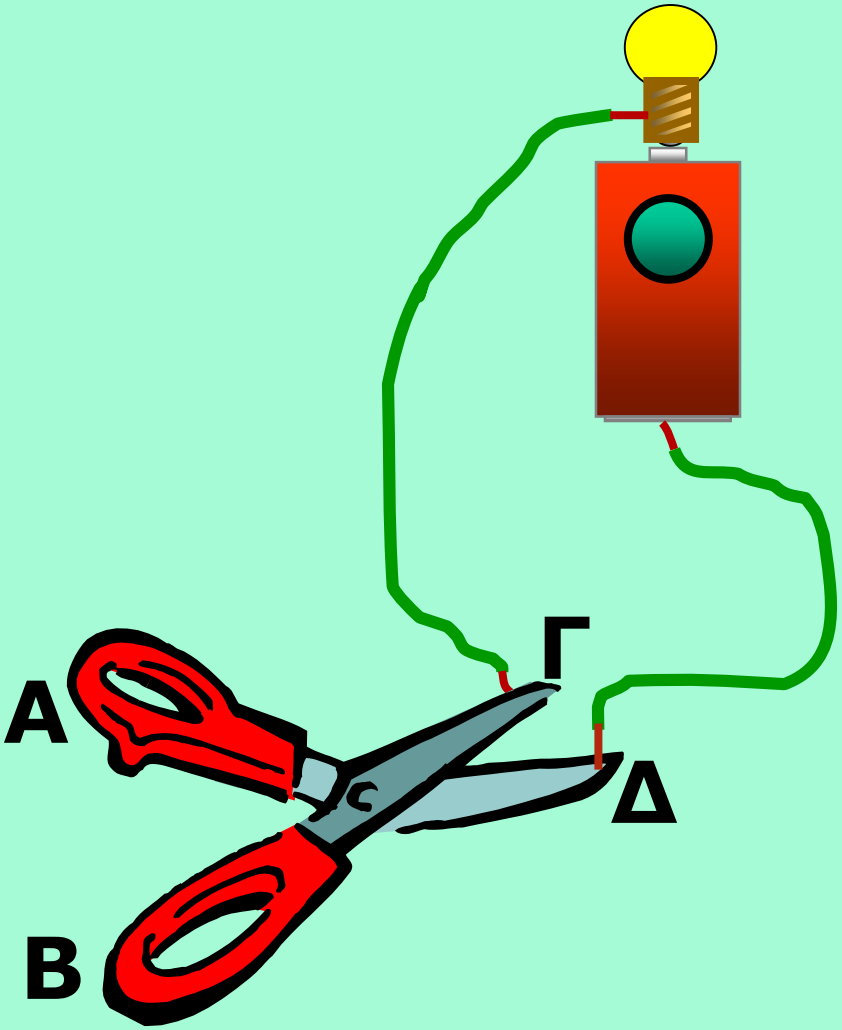

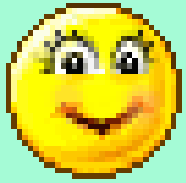

Μπράβο!

6.

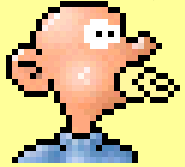

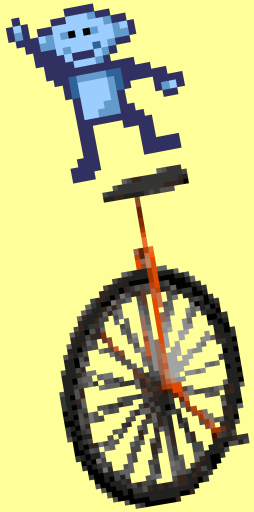

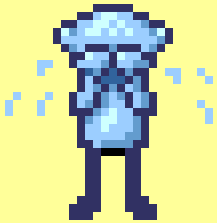

Η Ραφαέλα χώρισε έξι υλικά σε καλούς και και κακούς αγωγούς του ηλεκτρισμού. Ένα από τα υλικά βρίσκεται σε λάθος στήλη. Ποιο είναι αυτό;

Καλοί αγωγοί του ηλεκτρισμού	Κακοί αγωγοί του ηλεκτρισμού
καρφίτσα	οδοντογλυφίδα
μύτη μολυβιού	αλουμινόχαρτο
κλειδί	γυάλινος βόλος

**Οπωσδήποτε πρέπει
να δοκιμάσεις
ακόμα μια φορά.**

Μη βιάζεσαι!

Μπράβο!!

Καλοί αγωγοί του ηλεκτρισμού	Κακοί αγωγοί του ηλεκτρισμού
καρφίτσα	οδοντογλυφίδα
μύτη μολυβιού	αλουμινόχαρτο
κλειδί	γυάλινος βόλος

7.

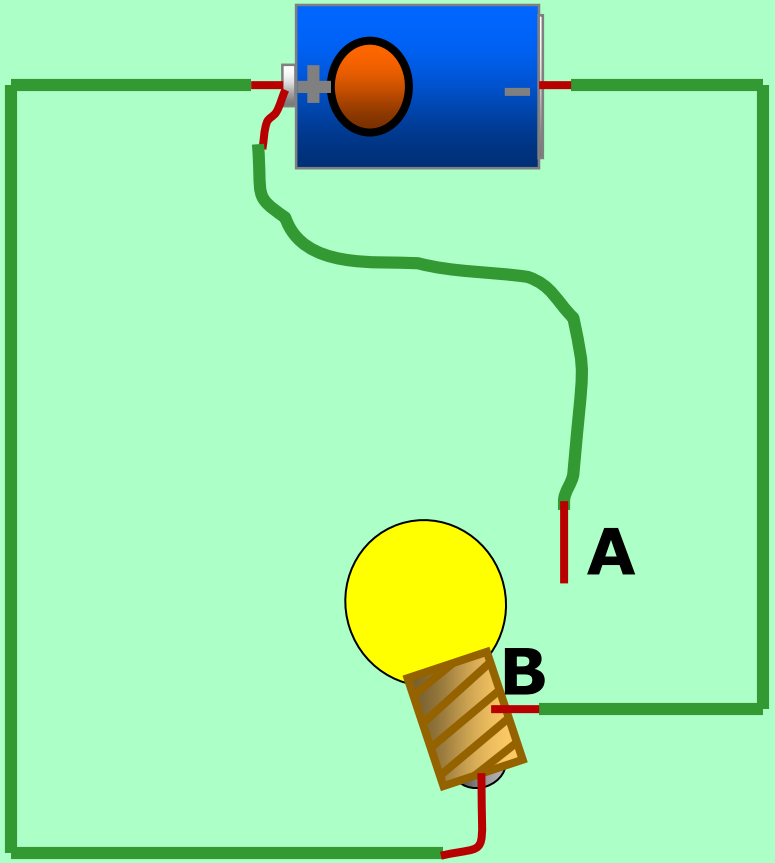

Όταν ενώσουμε την άκρη του σύρματος Α με το σημείο Β στο κλειστό κύκλωμα πιο κάτω, το λαμπάκι θα ...

σβήσει

καεί

συνεχίσει να φωτοβολεί

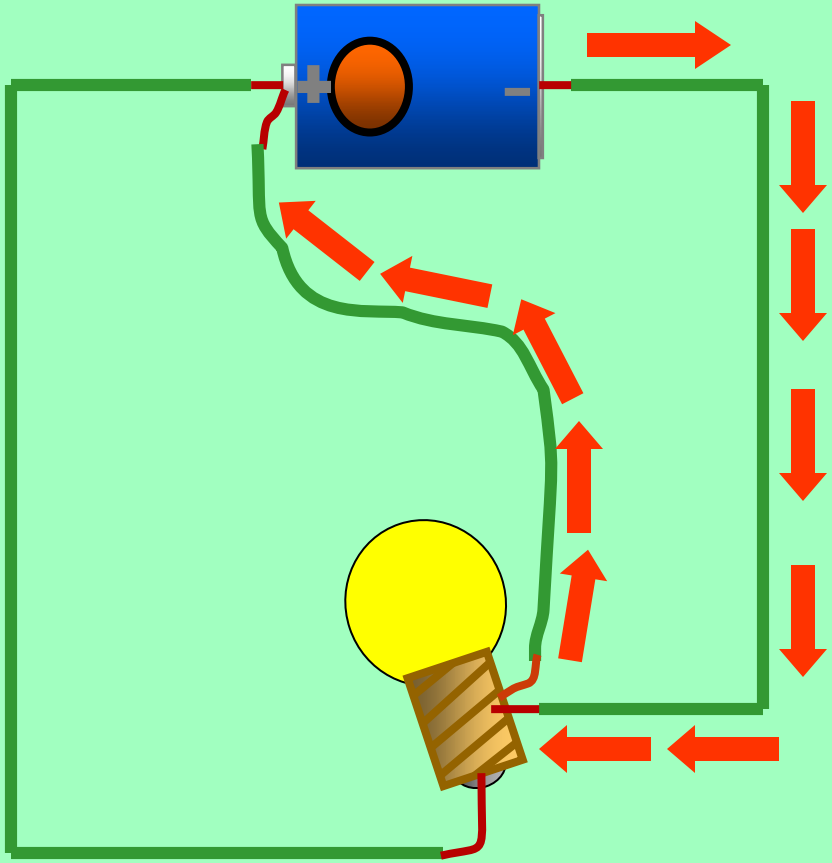

Όταν ενώσουμε την άκρη Α με το Β δημιουργούμε μια εύκολη διαδρομή για το ρεύμα, δηλαδή βραχυκυκλώνουμε την μπαταρία.

Δοκίμασε ξανά

Όταν ενώσουμε την άκρη Α με το Β δημιουργούμε μια εύκολη διαδρομή για το ρεύμα, δηλαδή βραχυκυκλώνουμε την μπαταρία.

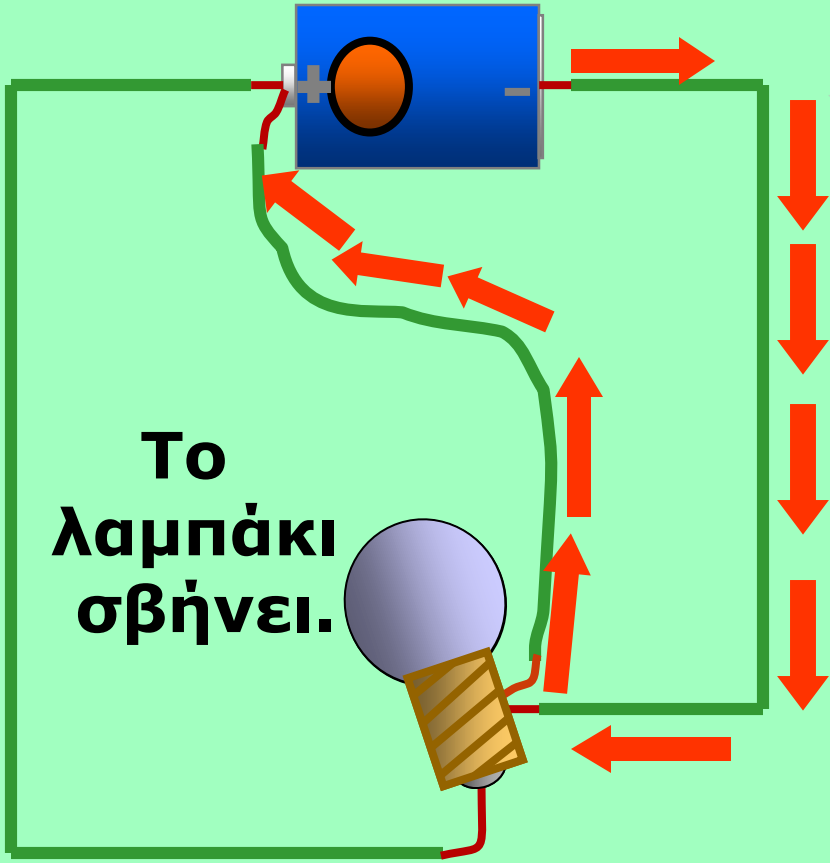

Μπράβο!

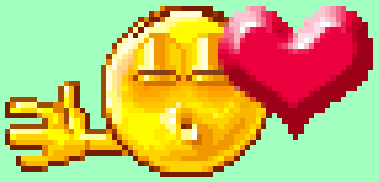

8.

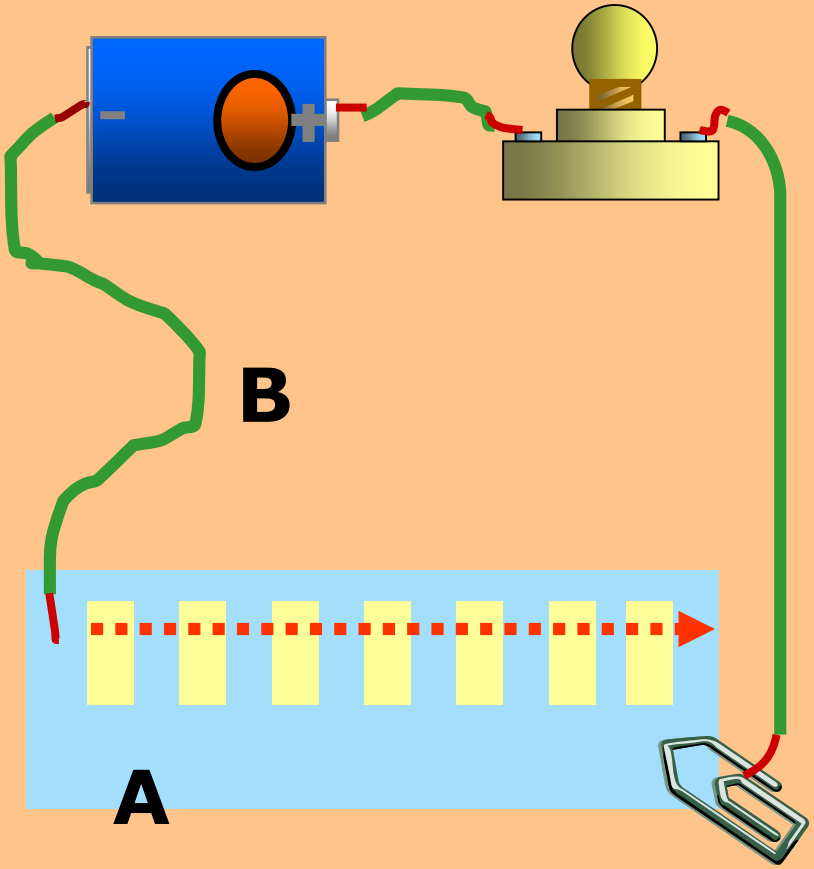

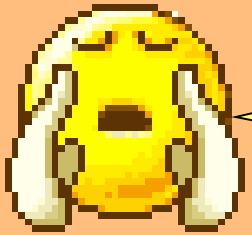

Ο Γιάννης κόλλησε λωρίδες από χαρτί πάνω στο αλουμινόχαρτο Α.

Αν κινήσει γρήγορα το σύρμα Β πάνω στις λωρίδες, όπως δείχνει το βελάκι, το λαμπάκι θα…

- σβήσει
- αναμοσβήνει
- φωτοβολεί σταθερά

Σκέψου!

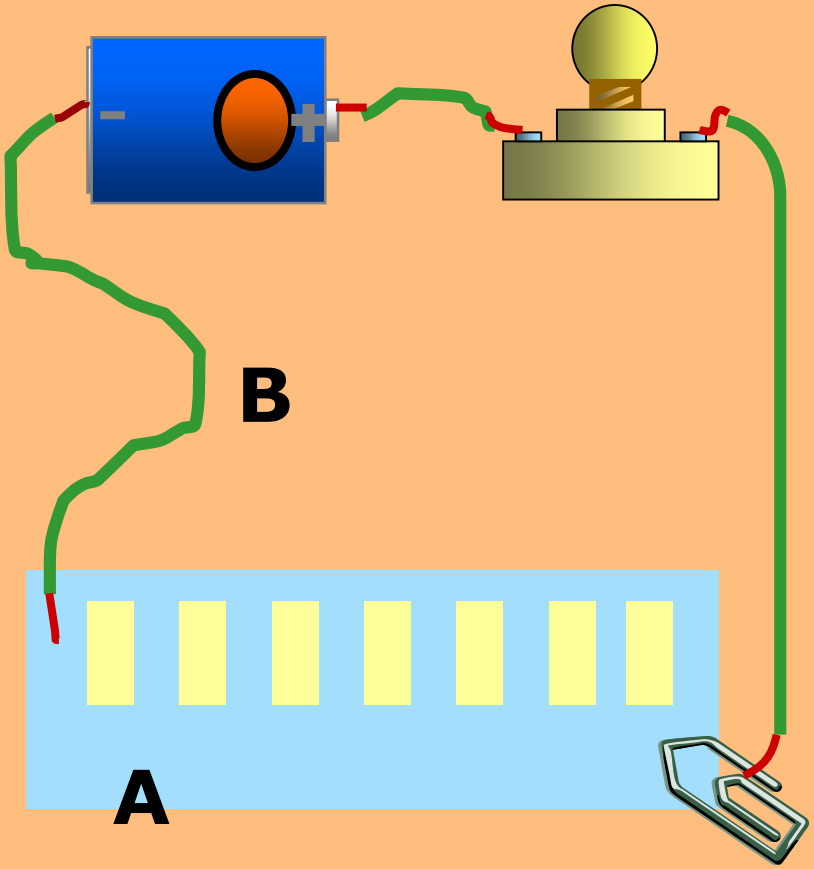

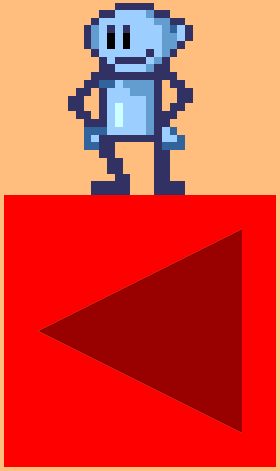

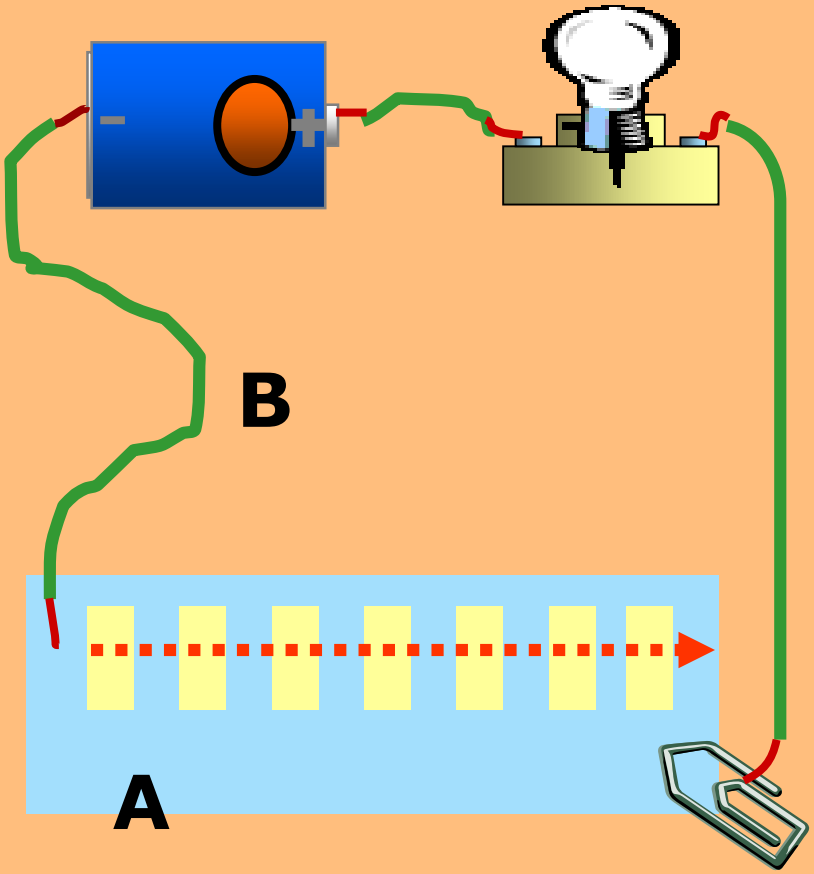

Μπράβο!

Όταν σύρουμε το σύρμα πάνω στις λωρίδες το λαμπάκι ανάβει και σβήνει.

Η μπαταρία έχει δύο πόλους.

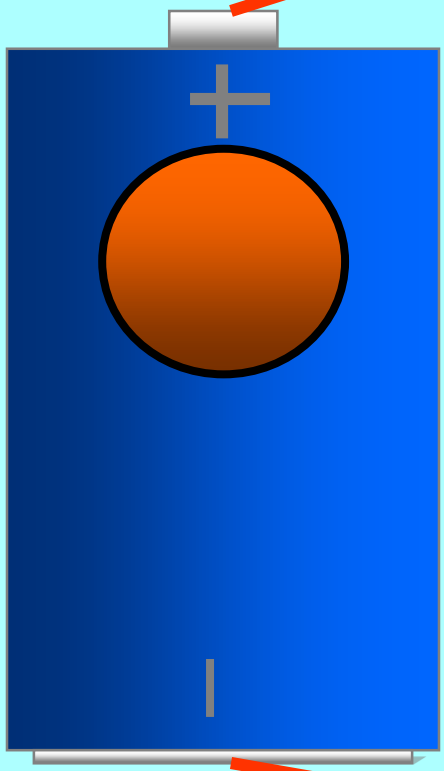

θετικός πόλος

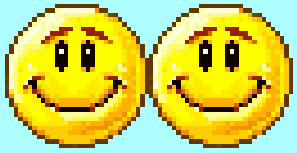

αρνητικός πόλος

Ηλεκτρικά κυκλώματα

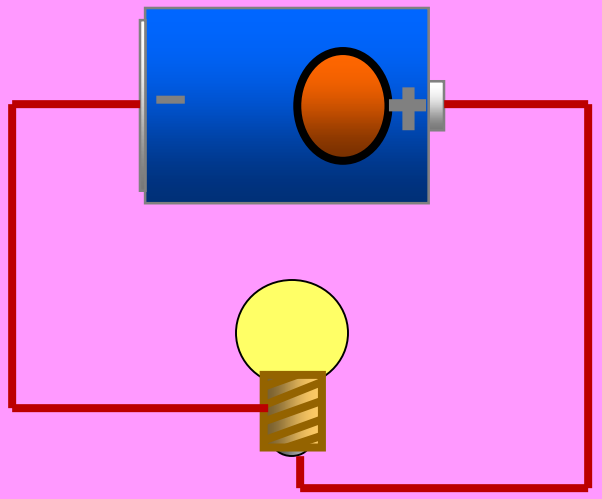

κλειστό κύκλωμα

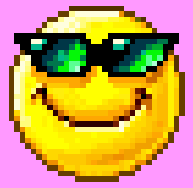

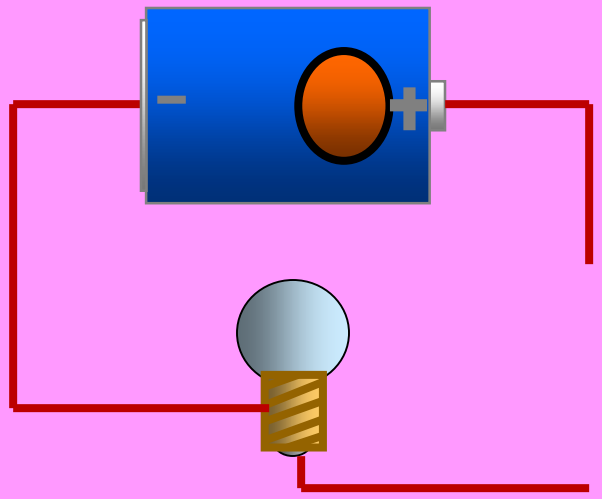

ανοικτό κύκλωμα

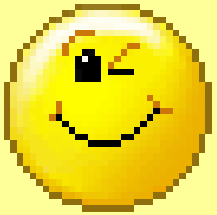

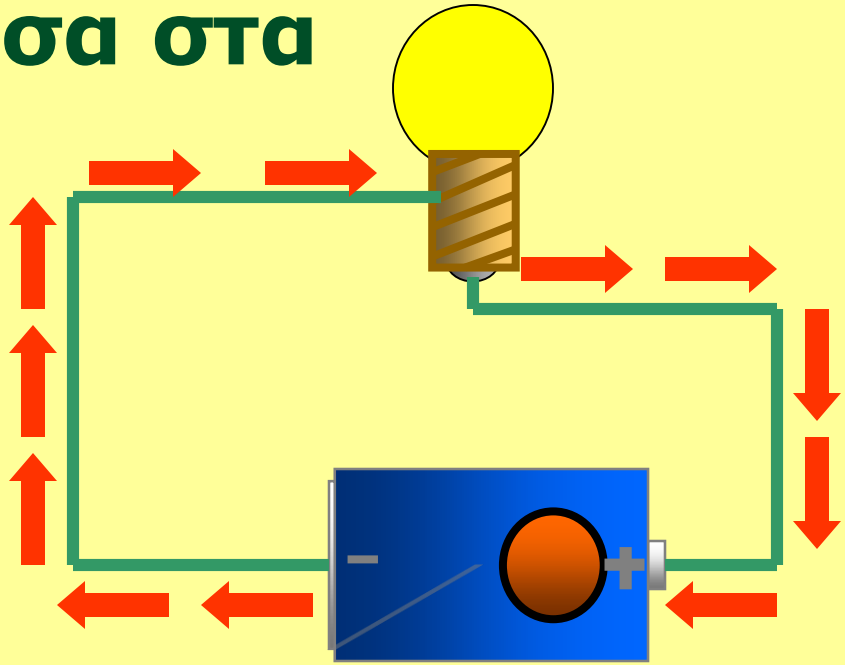

Τα ηλεκτρικά καλώδια έχουν πολλά ελεύθερα ηλεκτρόνια.

Η μπαταρία σπρώχνει και κινεί τα ηλεκτρόνια που υπάρχουν μέσα στα στα καλώδια.

Τα υλικά που επιτρέπουν τη διάδοση Του ηλεκτρισμού λέγονται καλοί αγωγο του ηλεκτρισμού.

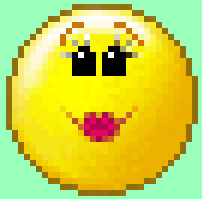

Καλοί αγωγοί

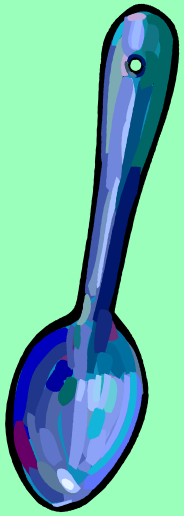

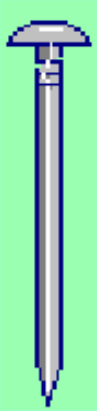

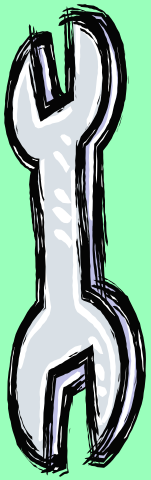

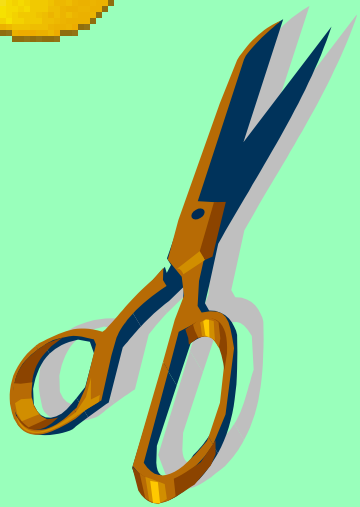

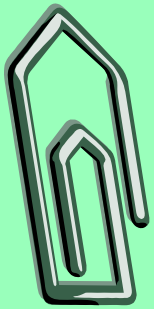

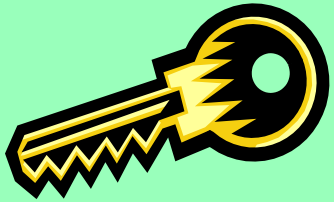

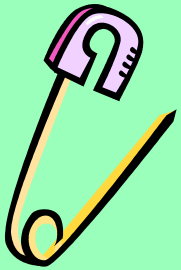

Τα υλικά που δεν επιτρέπουν τη διάδοση του ηλεκτρισμού λέγονται <u>κακοί</u> <u>αγωγοί</u> του ηλεκτρισμού ή μονωτές.

<u>Κακοί αγωγοί</u>

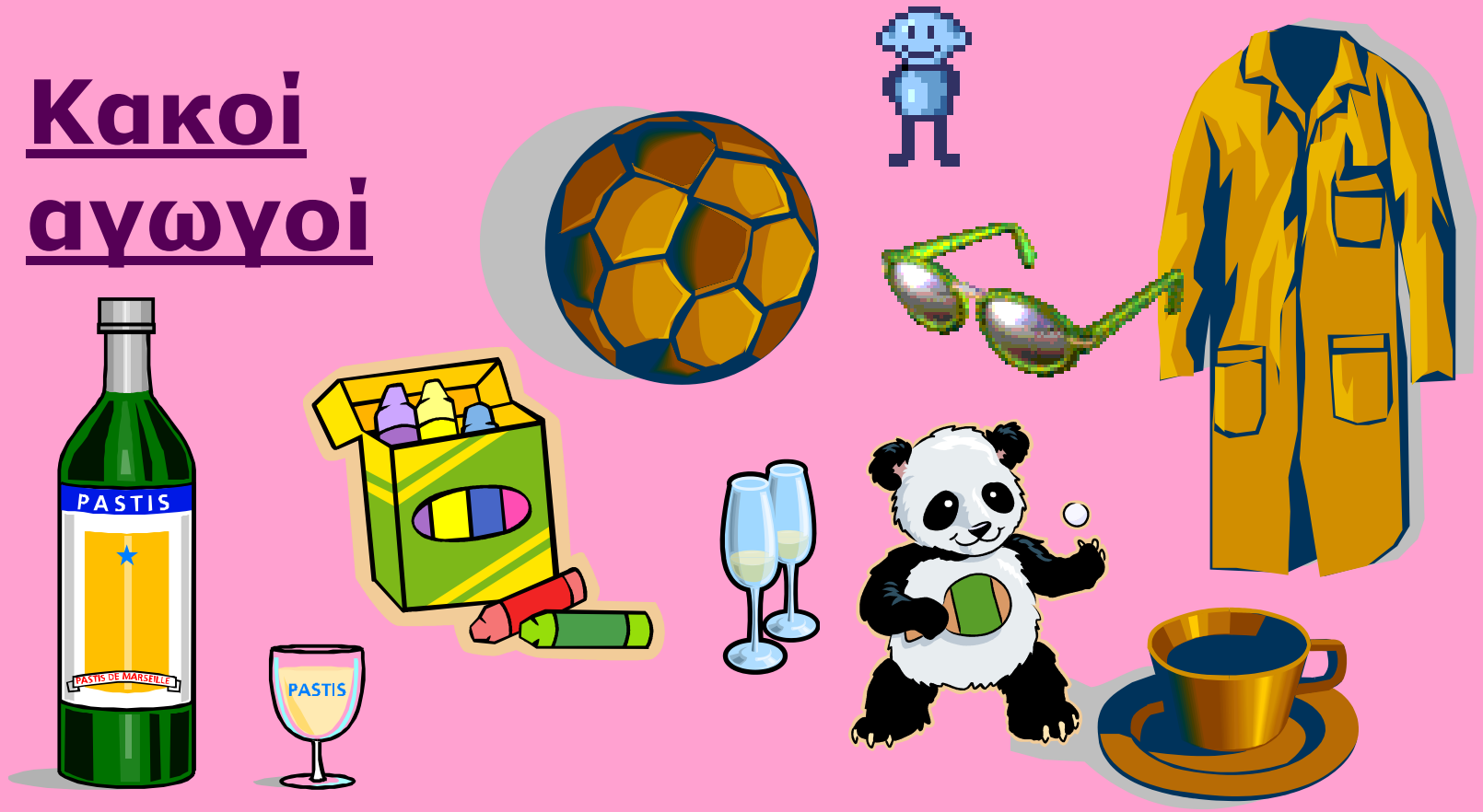

Οι καλοί αγωγοί αφήνουν το ηλεκτρικό ρεύμα να περάσει από μέσα τους.

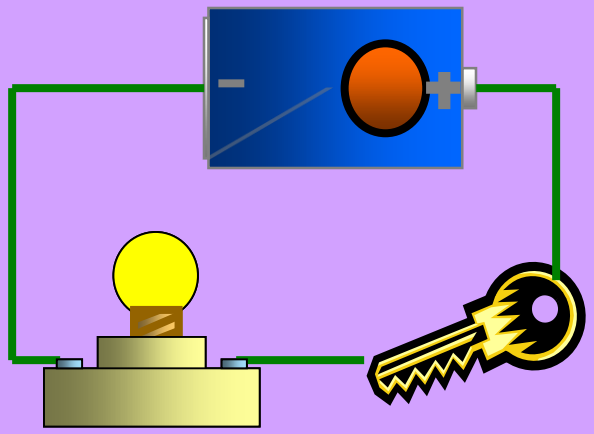

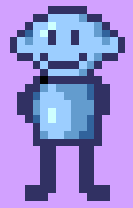

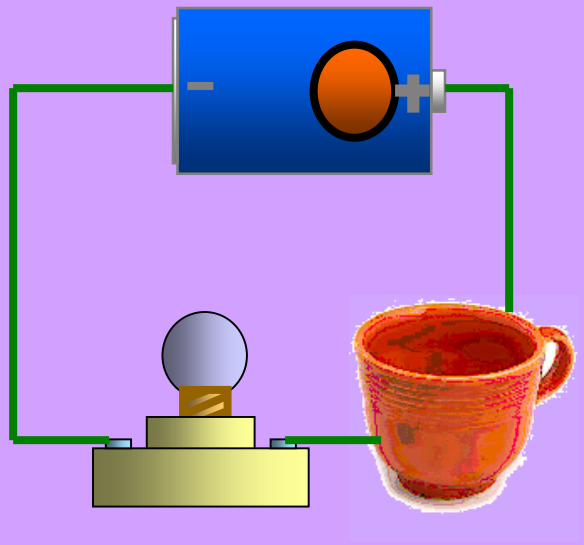

Οι κακοί αγωγοί ΔΕΝ αφήνουν το ηλεκτρικό ρεύμα να περάσειαπό μέσα τους.

Τέλος

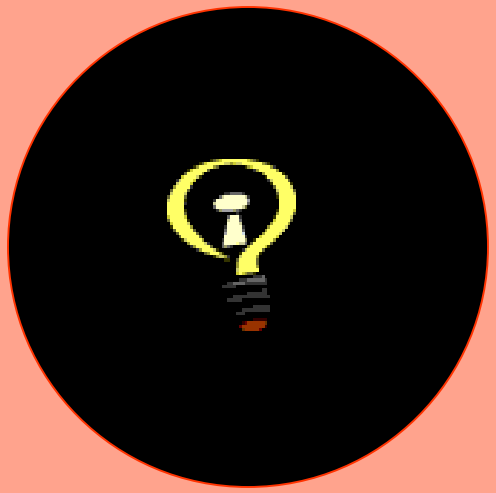