Οι αριθμοί μέχρι το 100

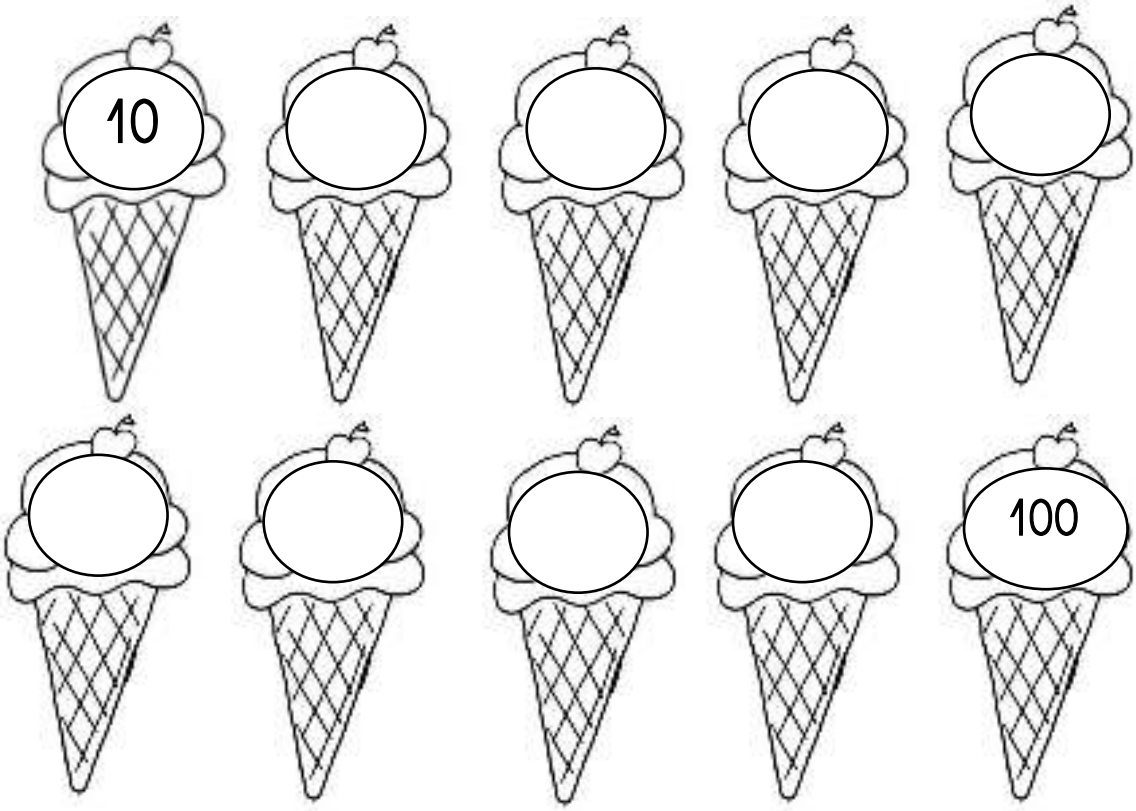

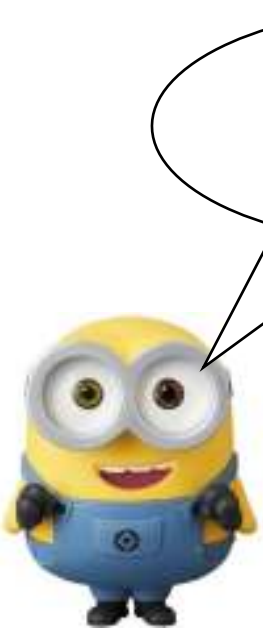

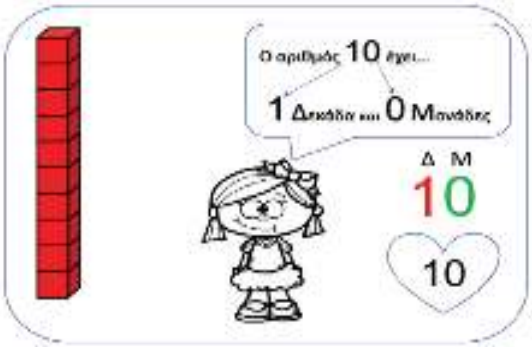

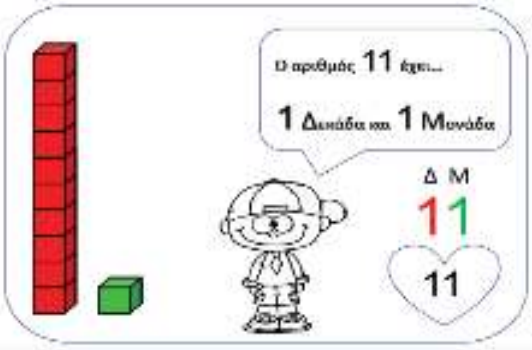

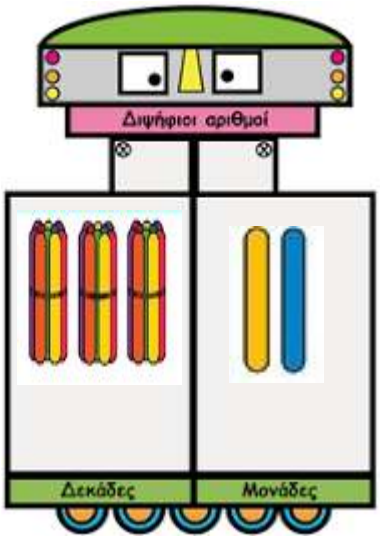

Μέτρησε 10 - 10 μέχρι το 100 και χρωμάτισε.

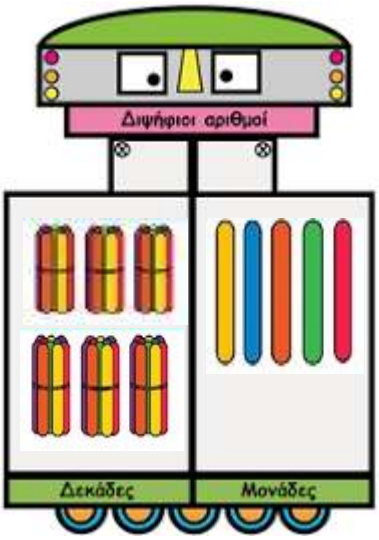

Διψήφιοι αριθμοί
Δεκάδες
Μονάδες

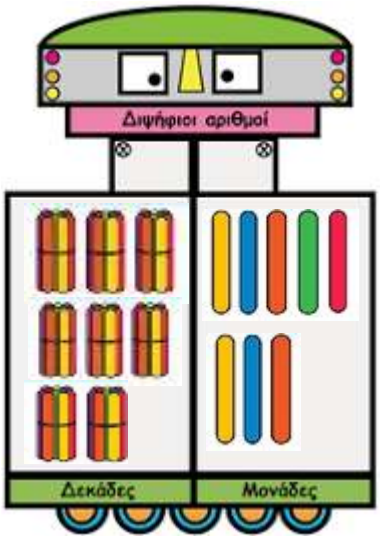

Διψήφιοι αριθμοί
Δεκάδες
Μονάδες

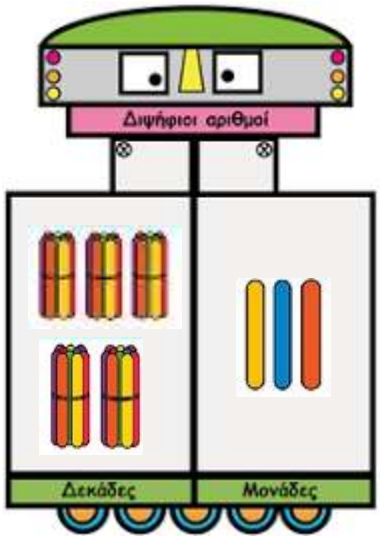

Διψήφιοι αριθμοί
Δεκάδες
Μονάδες

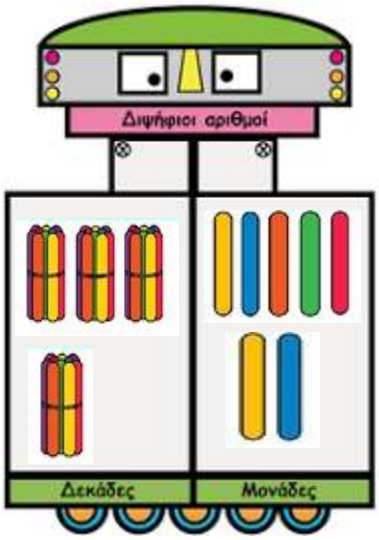

Διψήφιοι αριθμοί
Δεκάδες
Μονάδες

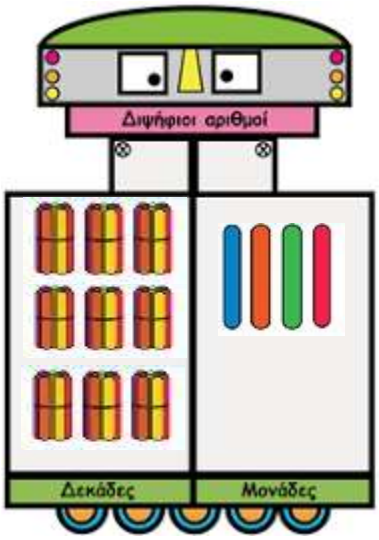

Διψήφιοι αριθμοί
Δεκάδες
Μονάδες

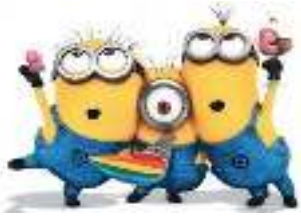

Διψήφιοι αριθμοί
Δεκάδες
Μονάδες

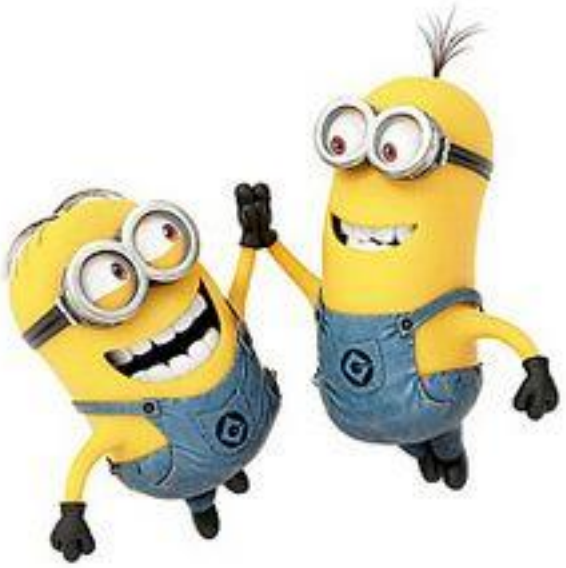

Συμπλήρωσε τους αριθμούς που λείπουν.

1		3	4	5			8		10
	12		14		16				
21		23		25			28		30
31			34			37			
	42			45				49	
		53			56		58		60
61				65	66				
	72	73				77		79	80
			84	85			88		
91		93			96				100